Welche Körperformen entdeckst Du?

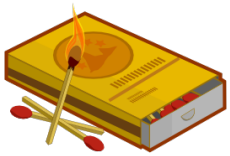

_____

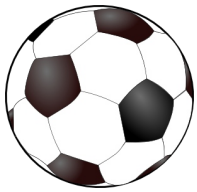

_____

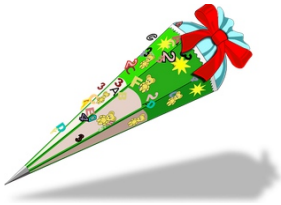

_____

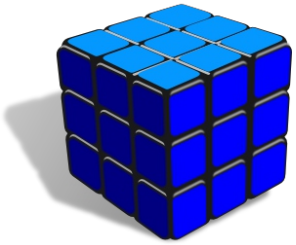

_____

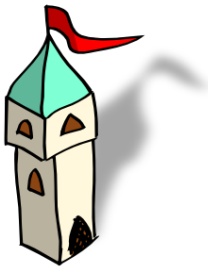

_____

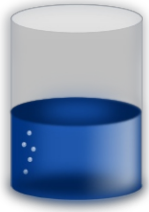

_____

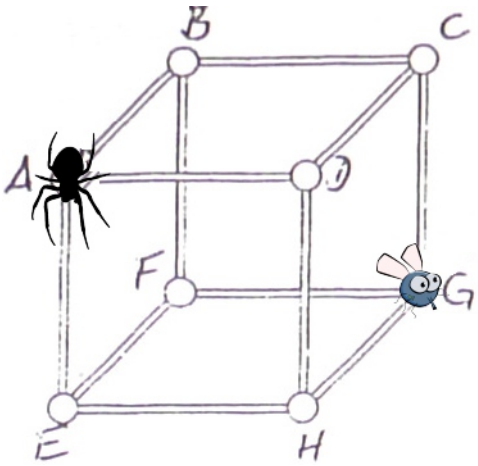

Die Spinne (A) läuft an den Kanten entlang zur Beute (G).

Gib vier möglichst kurze Wege an.

1) _____

2) _____

3) _____

4) _____

Male gegenüberliegende Flächen mit gleicher Farbe an.

Verwende verschiedene Farben.

a)

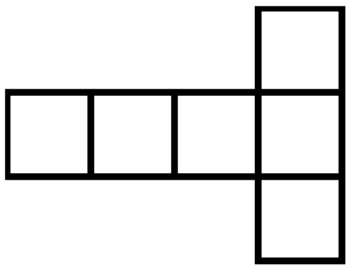

b)

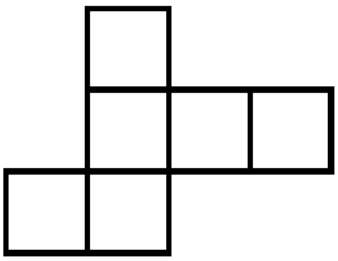

c)

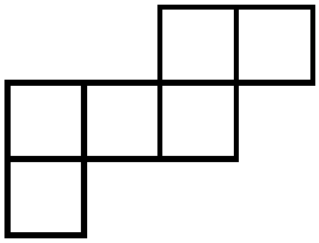

Vervollständige die Tabelle.

	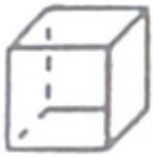	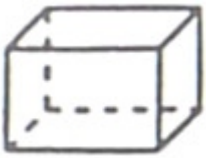	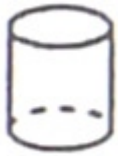	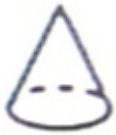	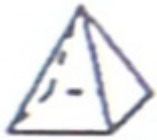
Name des Körpers					
Anzahl der Ecken					
Anzahl der Kanten					
Anzahl der Flächen					

Welche Körperformen könnten diese Abdrücke hinterlassen?

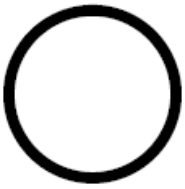	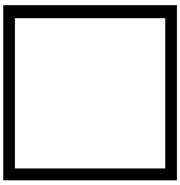	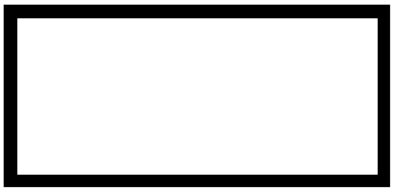

Aus welchen Netzen kannst Du einen Würfel basteln?

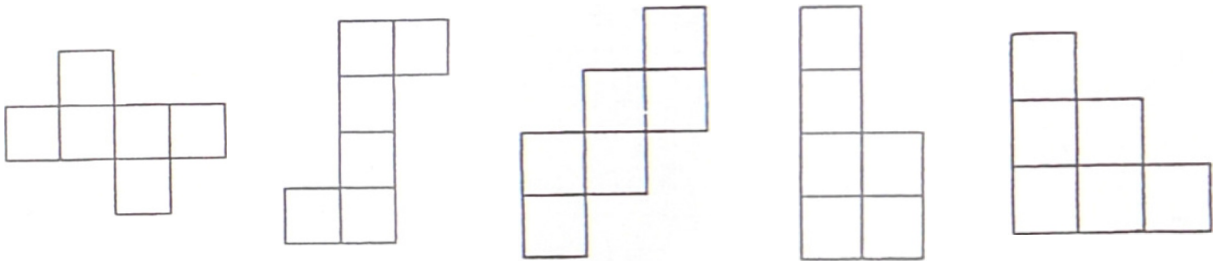

Zeichne parallele Strecken mit derselben Farbe nach!

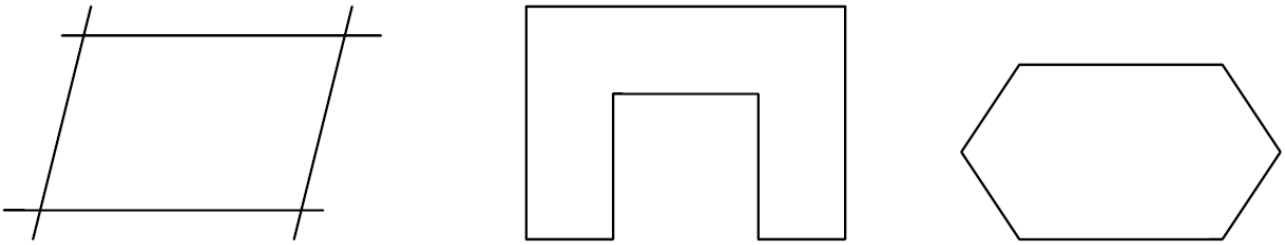

Ergänze zu einem:

Rechteck ABCD

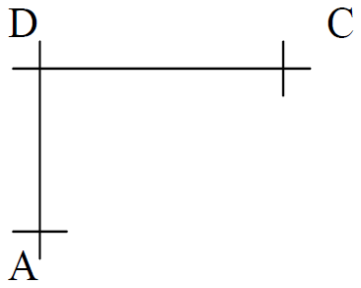

Parallelogramm EFGH

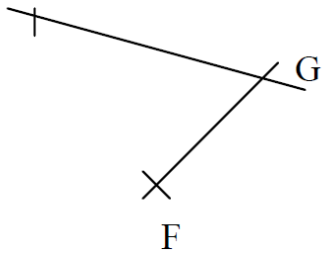

Quadrat KLMN

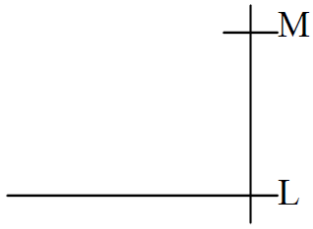

Zeichne Geraden ein, die senkrecht aufeinander stehen!

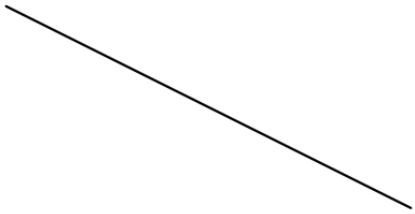

Zeichne Kreise mit

einem Radius von 2 cm	einem Durchmesser von 5 cm

Welche Körperformen entdeckst Du?

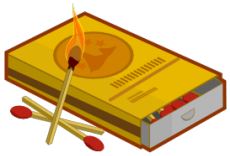

Quader

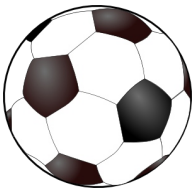

Kugel

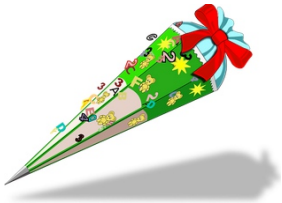

Kegel

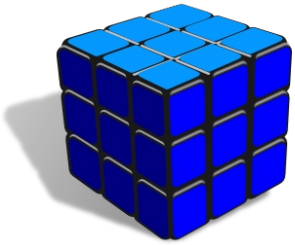

Würfel

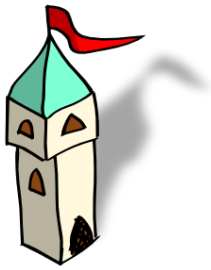

Pyramide, Würfel und Quader

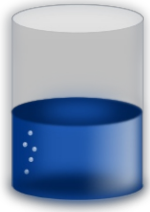

Zylinder

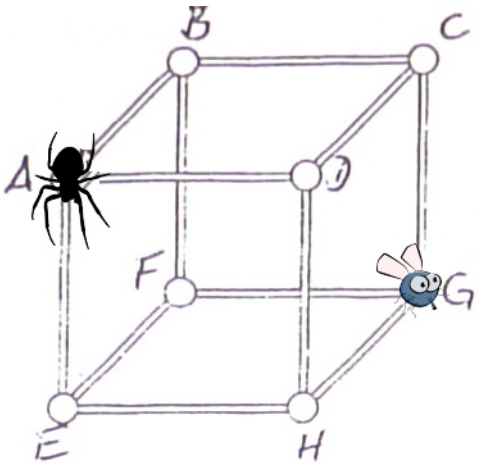

Die Spinne (A) läuft an den Kanten entlang zur Beute (G).

Gib vier möglichst kurze Wege an.

1) **A, B, C, G**
2) **A, D, C, G**
3) **A, E, H, G**
4) **A, E, F, G**

Male gegenüberliegende Flächen mit gleicher Farbe an.

Verwende verschiedene Farben.

a)

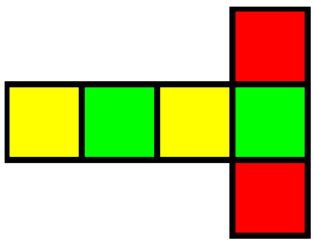

b)

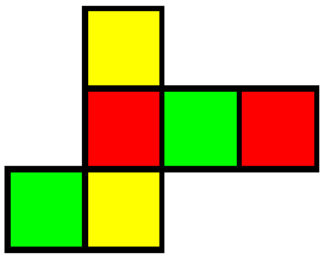

c)

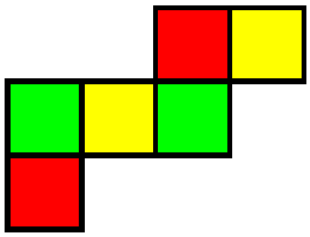

Vervollständige die Tabelle.

	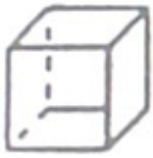	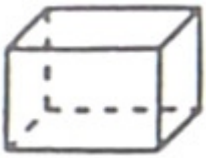	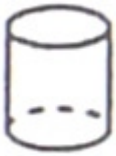	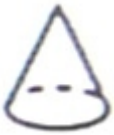	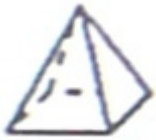
Name des Körpers	**Würfel**	**Quader**	**Zylinder**	**Kegel**	**Pyramide**
Anzahl der Ecken	**8**	**8**	**0**	**1**	**5**
Anzahl der Kanten	**12**	**12**	**2**	**1**	**8**
Anzahl der Flächen	**6**	**6**	**3**	**2**	**5**

Welche Körperformen könnten diese Abdrücke hinterlassen?

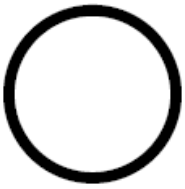	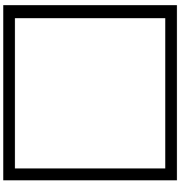	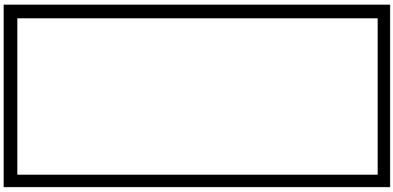
Kegel	**Würfel**	**Quader**
Zylinder	**Pyramide**	

Aus welchen Netzen kannst Du einen Würfel basteln?

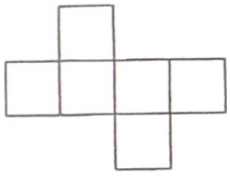

X

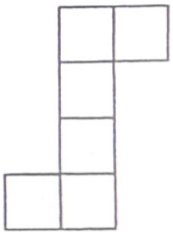

X

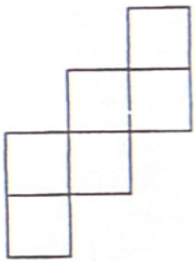

X

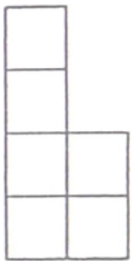

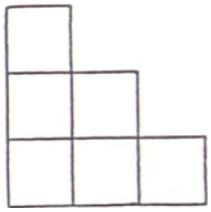

Zeichne parallele Strecken mit derselben Farbe nach!

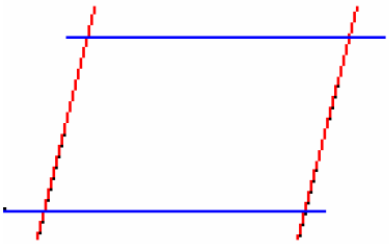

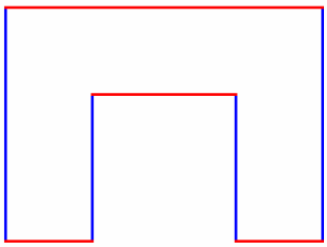

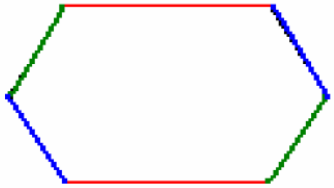

Ergänze zu einem:

Rechteck ABCD

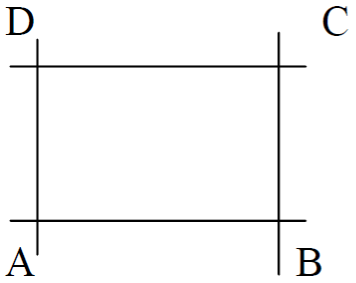

Parallelogramm EFGH

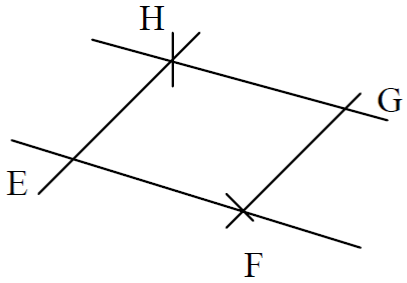

Quadrat KLMN

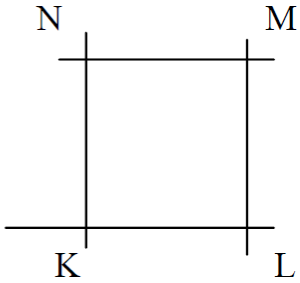

Zeichne Geraden ein, die senkrecht aufeinander stehen!

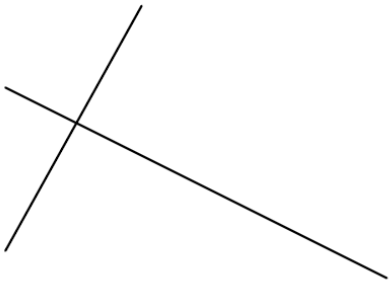

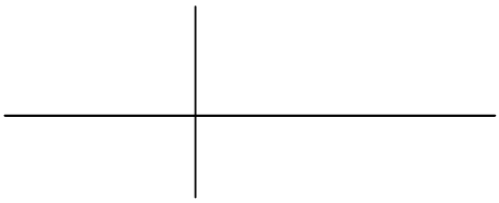

Zeichne Kreise mit

einem Radius von 2 cm 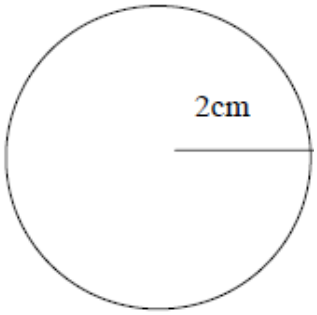 **(hier nicht maßstabsgetreu)**	**einem Durchmesser von 5 cm** 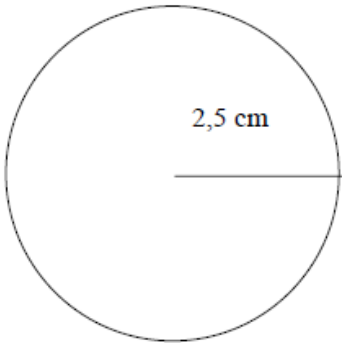 **(hier nicht maßstabsgetreu)**