Klassenarbeit - Mathetests im 1. Halbjahr

Plusaufgaben; Zehnerstreifen; Richtung (rechts und links); Tauschaufgaben; Rechenmauer; Zahlenhaus

Aufgabe 1

Schreibe die Plusaufgabe.

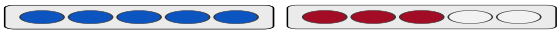

_____

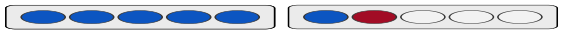

_____

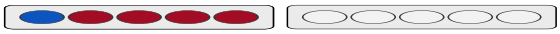

_____

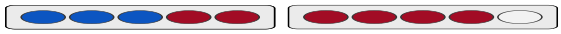

_____

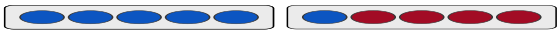

_____

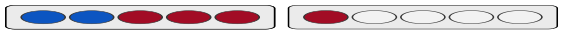

_____

___ /6P

Aufgabe 2

Schreibe zu jedem Bild die Plusaufgabe.

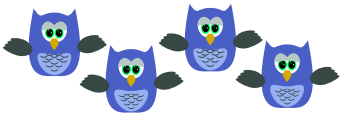

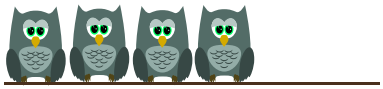

_____

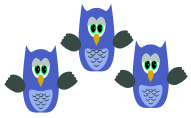

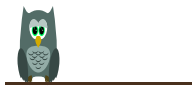

_____

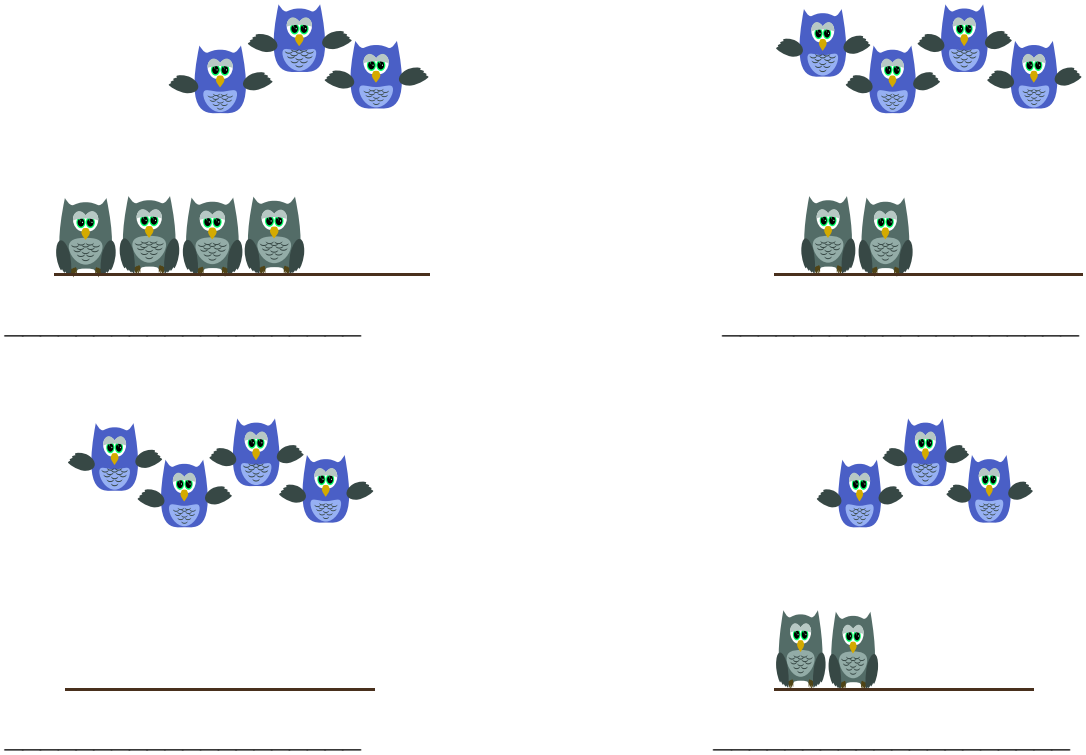

___ /6P

Aufgabe 3

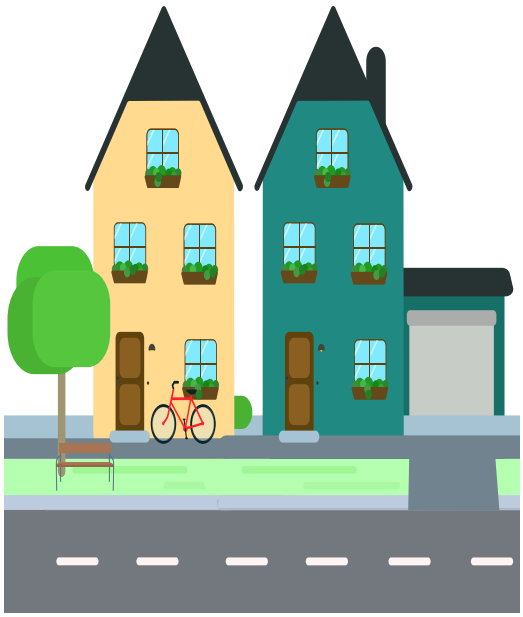

Links oder rechts? Male die richtige Hand aus.

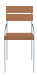	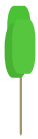
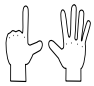	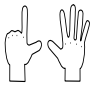

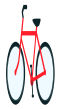	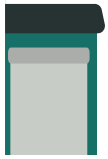
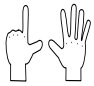	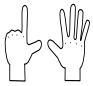

___ /4P

Aufgabe 4

Schreibe die Tauschaufgabe darunter und rechne.

2 + 7 = ☐
☐ + ☐ = ☐

1 + 8 = ☐
☐ + ☐ = ☐

2 + 6 = ☐
☐ + ☐ = ☐

3 + 7 = ☐
☐ + ☐ = ☐

___ /4P

Aufgabe 5

Ergänze die Rechenmauern.

5		
2		

10		
	5	

6		

6		

1	4	

5	4	

8	0	

2	5	

___ /8P

Aufgabe 6

Male ein Bild zur Aufgabe.

6 + 3 = ☐

___ /3P

Aufgabe 7

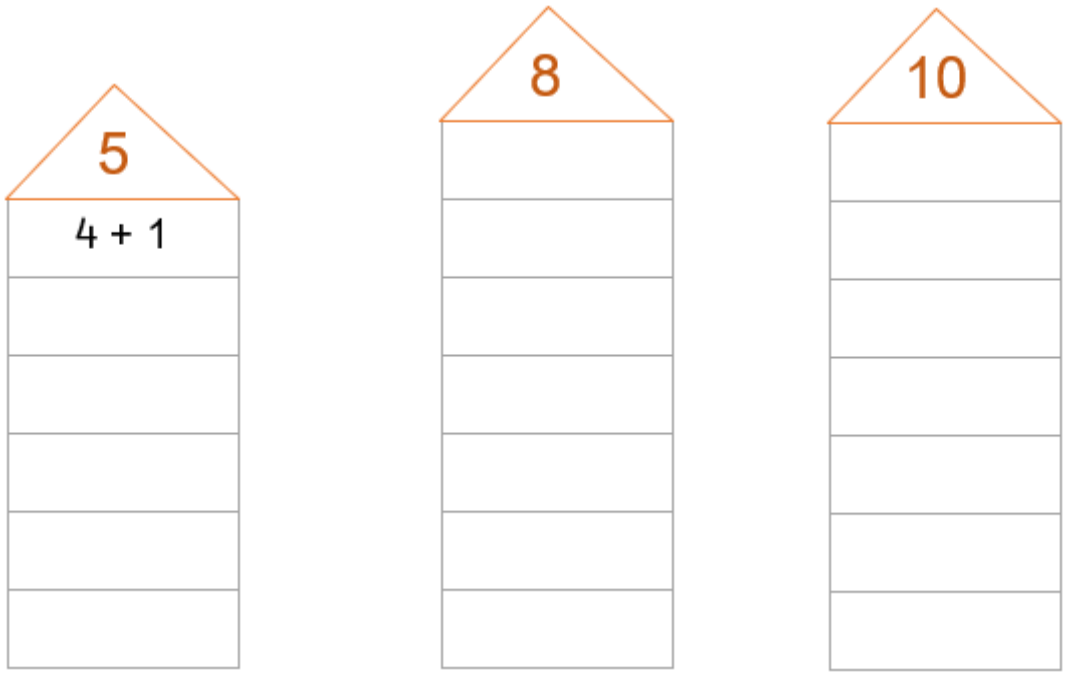

Ergänze die Zahlenhäuser.

___ /19P

Aufgabe 8

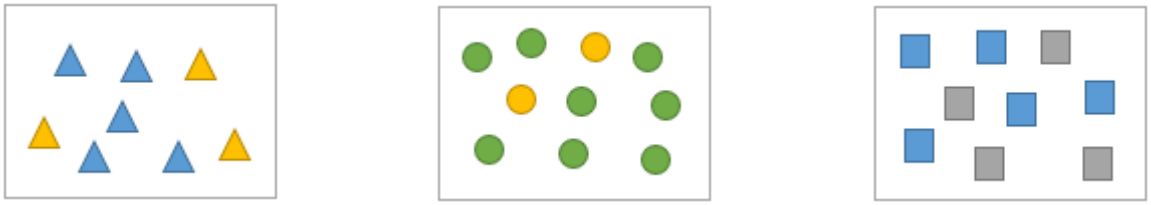

Schreibe die Rechenaufgabe und die Tauschaufgabe und rechne.

☐ + ☐ = ☐

☐ + ☐ = ☐

☐ + ☐ = ☐

☐ + ☐ = ☐

☐ + ☐ = ☐

☐ + ☐ = ☐

___ /6P

Aufgabe 9

Berechne.

5 + 3 = _____

5 + 1 = _____

5 + 4 = _____

2 + 3 = _____

4 + 3 = _____

6 + 3 = _____

4 + 6 = _____

2 + 7 = _____

3 + 3 = _____

5 + 5 = _____

___ /5P

Lösung Klassenarbeit - Mathetests im 1. Halbjahr

Plusaufgaben; Zehnerstreifen; Richtung (rechts und links); Tauschaufgaben; Rechenmauer; Zahlenhaus

Aufgabe 1

Schreibe die Plusaufgabe.

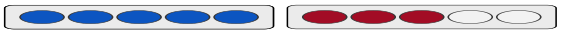

5 + 3 = 7

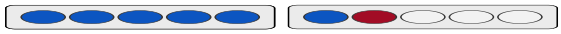

6 + 1 = 7

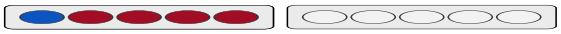

1 + 4 = 5

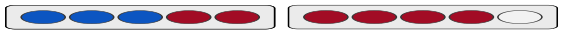

3 + 6 = 9

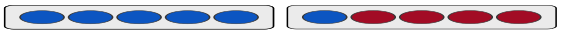

6 + 4 = 10

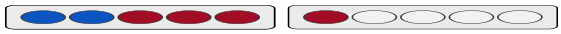

2 + 4 = 6

____ /6P

Aufgabe 2

Schreibe zu jedem Bild die Plusaufgabe.

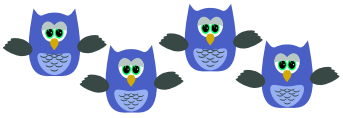

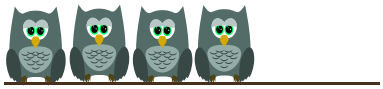

4 + 4 = 8

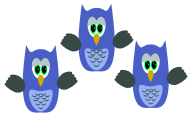

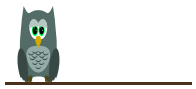

1 + 3 = 4

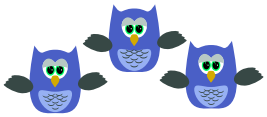

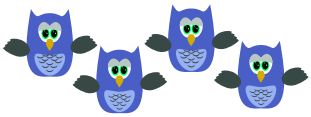

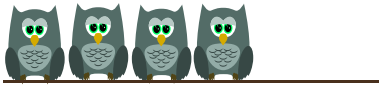

4 + 3 = 7

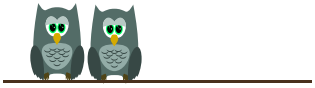

2 + 4 = 6

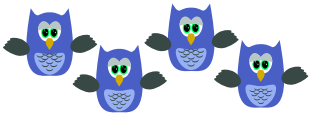

0 + 4 = 4

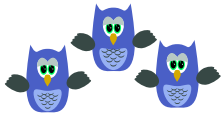

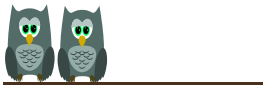

2 + 3 = 5

____ /6P

Aufgabe 3

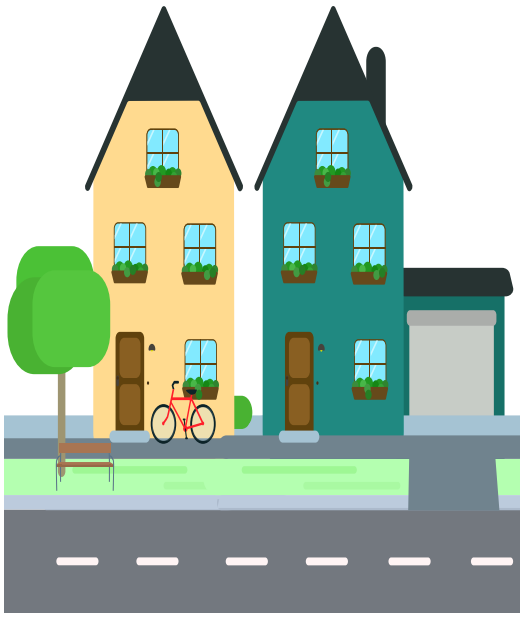

Links oder rechts? Male die richtige Hand aus.

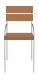	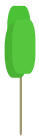
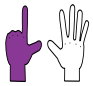	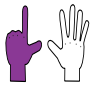

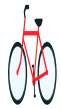	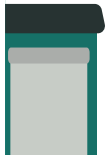
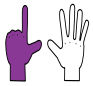	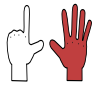

___ /4P

Aufgabe 4

Schreibe die Tauschaufgabe darunter und rechne.

2 + 7 = 9
7 + 2 = 9

1 + 8 = 9
8 + 1 = 9

2 + 6 = 8
6 + 2 = 8

3 + 7 = 10
7 + 3 = 10

___ /4P

Aufgabe 5

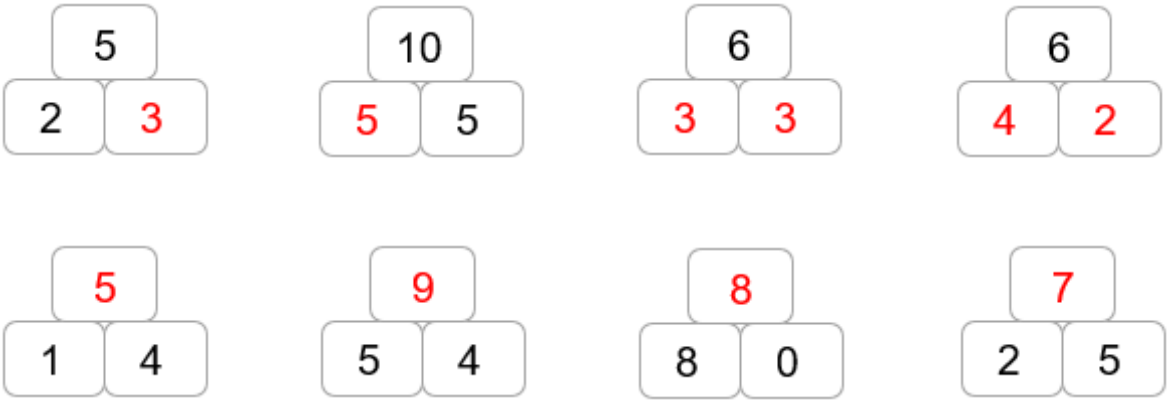

Ergänze die Rechenmauern.

___ /8P

Aufgabe 6

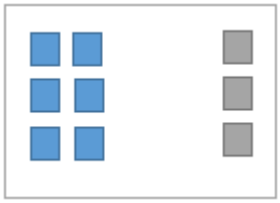

Male ein Bild zur Aufgabe.

6 + 3 = 9

___ /3P

Aufgabe 7

Ergänze die Zahlenhäuser.

5	8	10
4 + 1	4 + 4	5 + 5
1 + 4	5 + 3	4 + 6
3 + 2	3 + 5	6 + 4
2 + 3	2 + 6	3 + 7
5 + 0	6 + 2	7 + 3
0 + 5	7 + 1	2 + 8
	7 + 1	8 + 2

___ /19P

Aufgabe 8

Schreibe die Rechenaufgabe und die Tauschaufgabe und rechne.

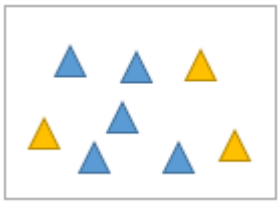

3 + 5 = 8
5 + 3 = 8

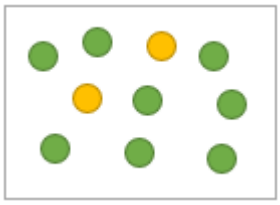

8 + 2 = 10
2 + 8 = 10

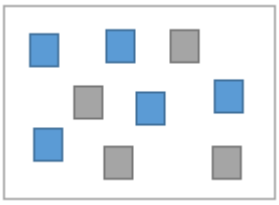

5 + 4 = 9
4 + 5 = 9

___ /6P

Aufgabe 9

Berechne.

5 + 3 = **8**

5 + 1 = **6**

5 + 4 = **9**

2 + 3 = **5**

4 + 3 = **7**

6 + 3 = **9**

4 + 6 = **10**

2 + 7 = **9**

3 + 3 = **6**

5 + 5 = **10**

___ /5P

Viel Glück!!

Gesamt: _____/61P

Note	1	1-	1-2	2+	2	2-	2-3	3+	3	3-	3-4	4+	4	4-	4-5	5+	5	5-	5-6	6+
Punkte	57	55	53	51	48	46	44	41	39	36	33	30	27	24	21	18	15	12	10	8